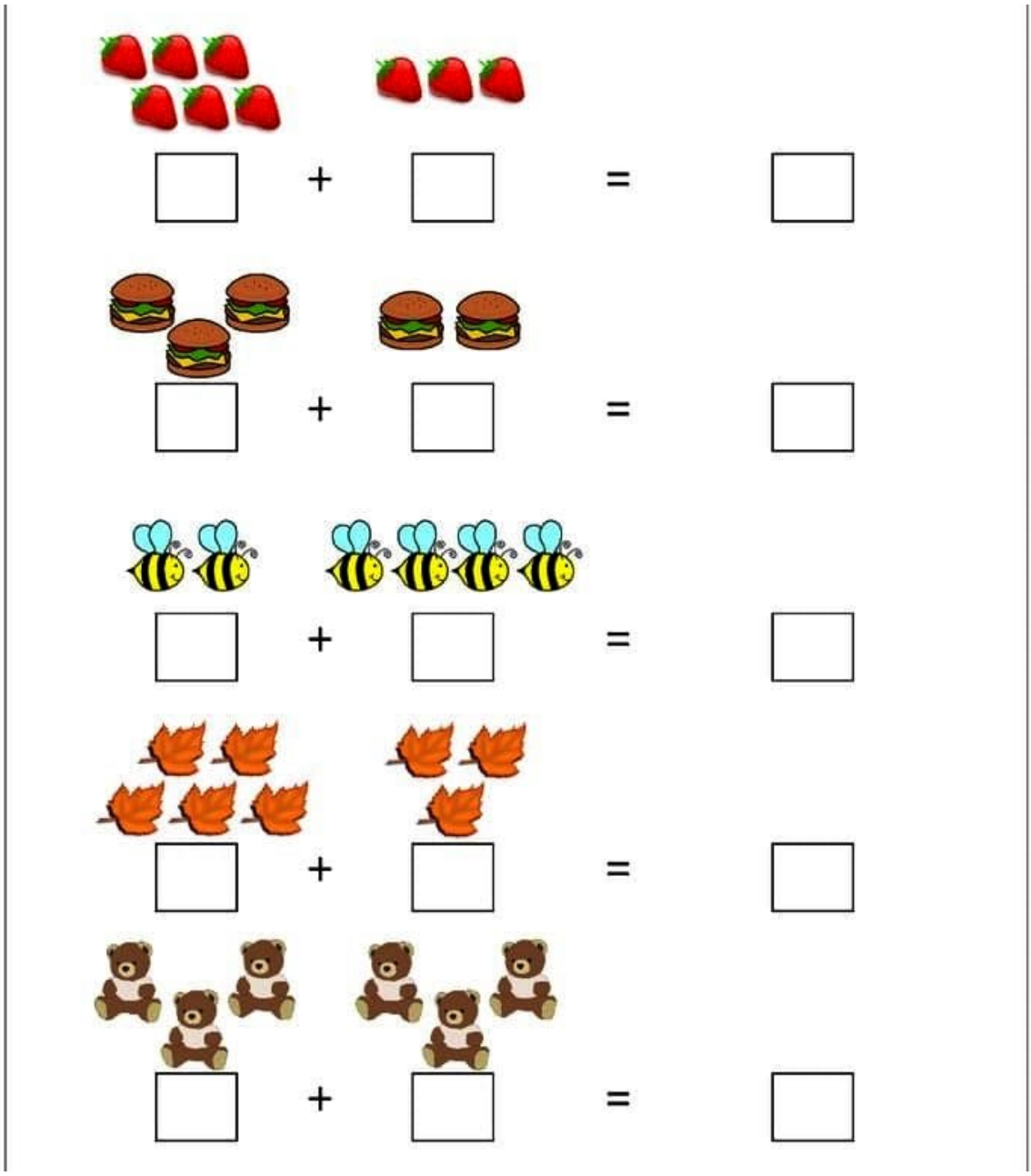

DO WYDRUKU

Policz i wpisz cyferki :)

KARTA PRACY

Majka Graf